TEST Z PROFESNÍCH PŘEDPOKLADŮ, ČÁST 2. OVĚŘENÍ KOGNITIVNÍCH SCHOPNOSTÍ (VZOROVÝ TEST)

V každém příkladě je právě jedna z nabízených variant řešení správná. Za správně zakroužkovanou variantu je 1 bod, za označený chybný výsledek je 0 bodů.

Pokyny k vyplnění

Odpovědi vyplňujte do **zápisových archů,** k příslušnému číslu otázky.

Vždy si zkontrolujte číslo otázky, na kterou odpovídáte.

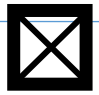

Správnou odpověď do zápisového archu označíte **křížkem** (z rohu do rohu).

Pokud je odpověď zaznačena jinak, je vyhodnocena jako neplatná.

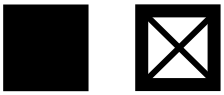

Pokud budete chtít změnit svou odpověď, čtverec s chybnou odpovědí **zcela vyplníte** a **křížkem** označíte novou variantu.

Pokud si během řešení úloh chcete dělat **poznámky**, pište **je na volný list papíru, ne do záznamového archu**, ten je určen pouze pro zápis odpovědí.

Také nic **nepište do testového sešitu** (zadání).

Na vypracování této části máte 20 minut

Časový limit vám bude hlášen 5 a 1 minutu před koncem

Zadání pro úlohy 1 – 10: **Z nabízených možností vyberte tu, která nejlépe sedí do vzorce v rámečku**.

1

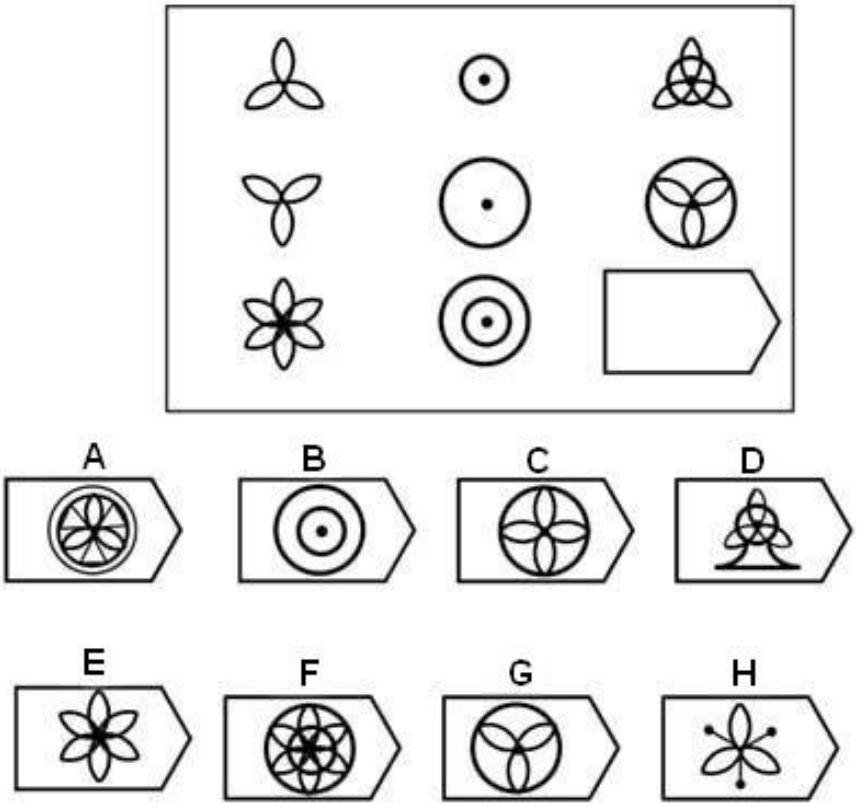

2

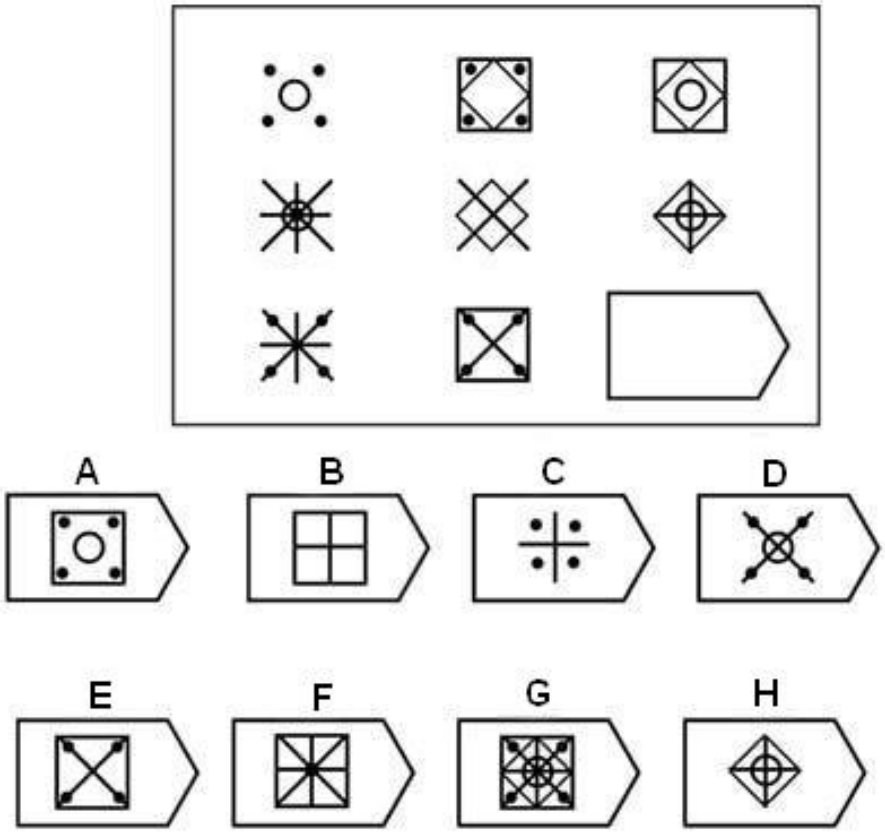

3

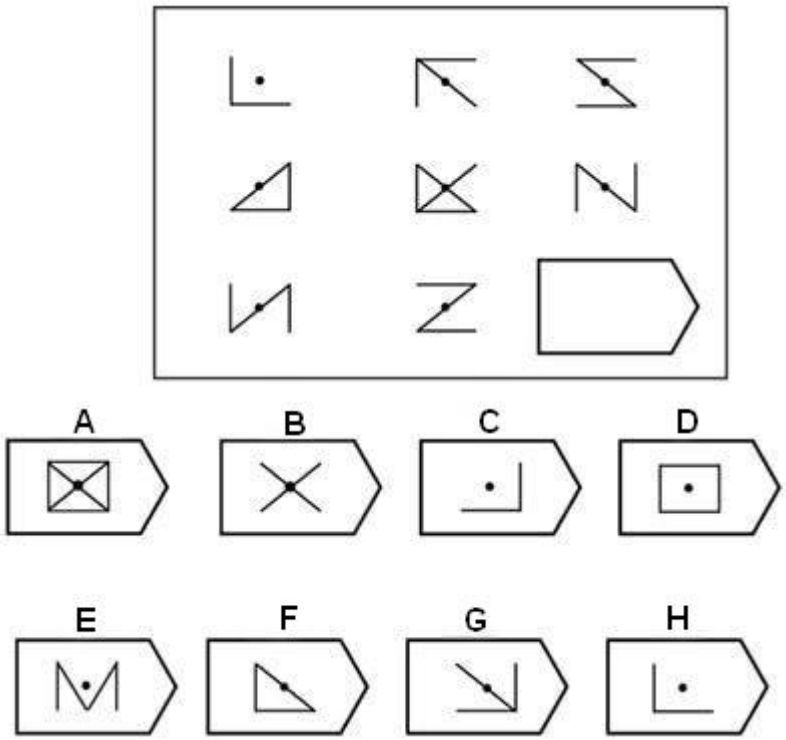

4

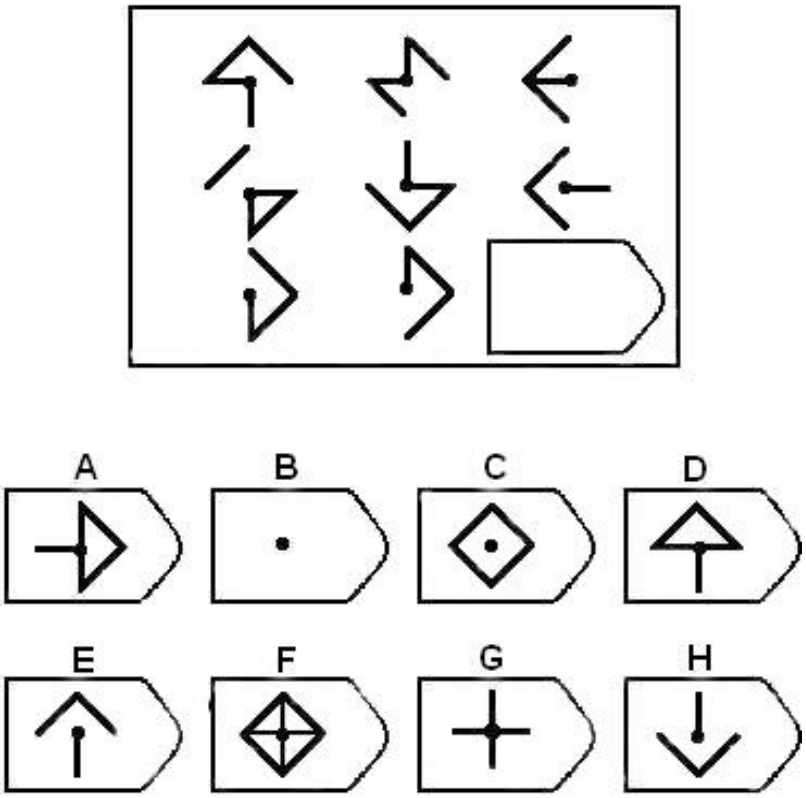

5

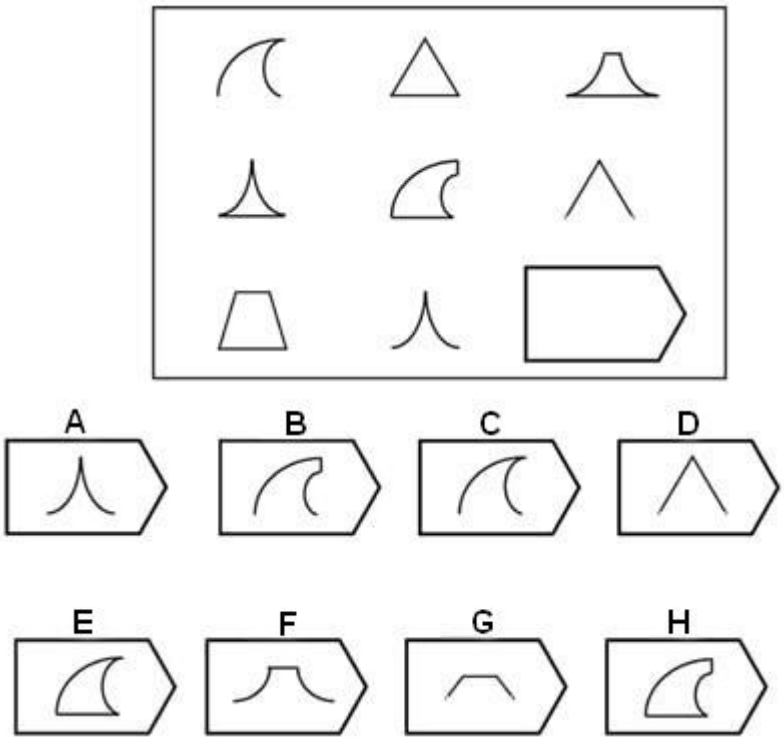

6

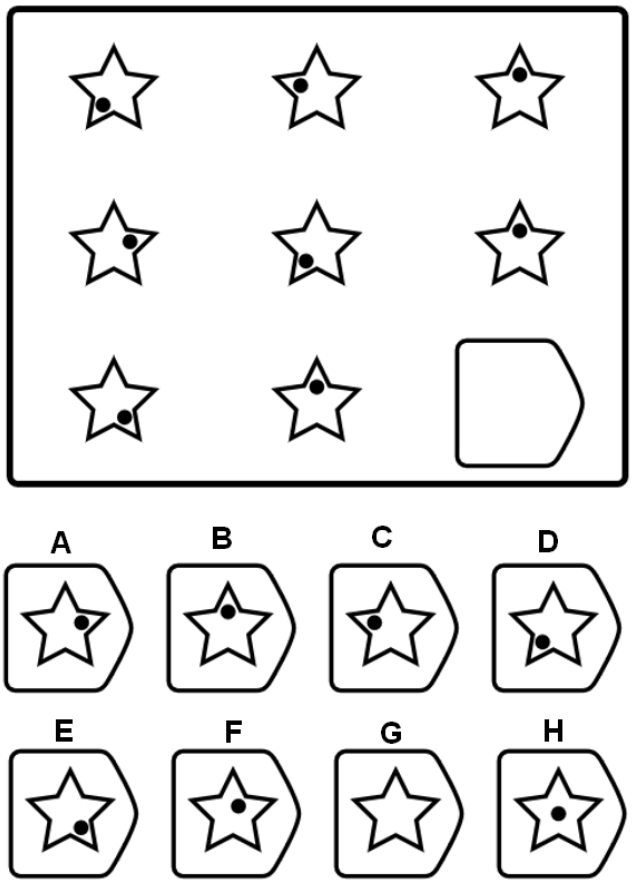

7

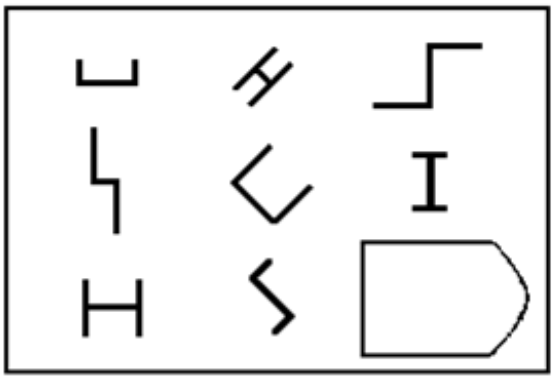

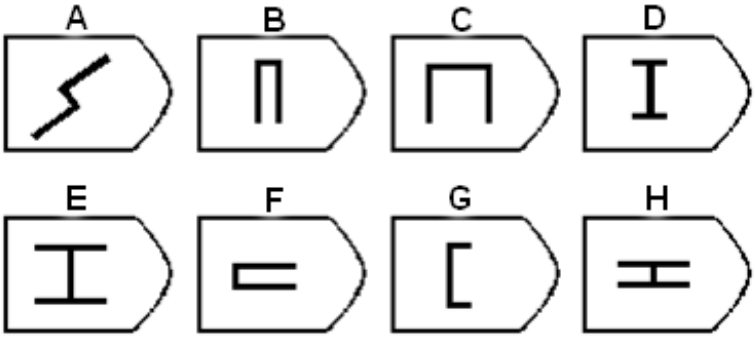

8

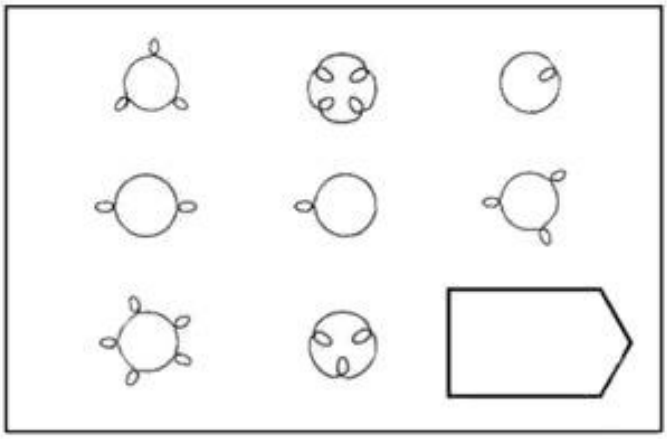

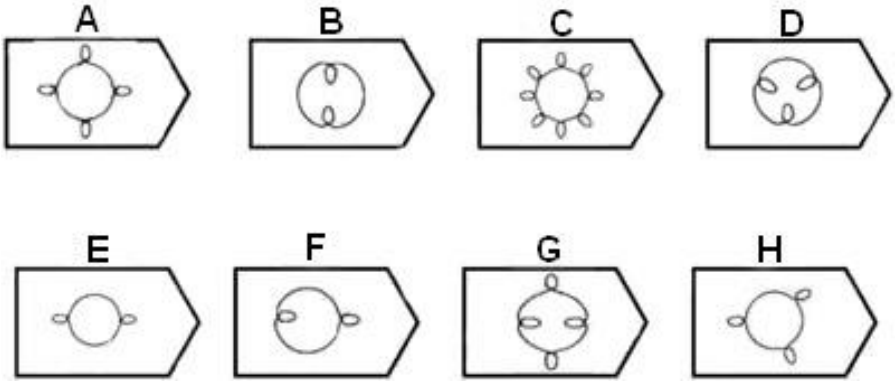

9

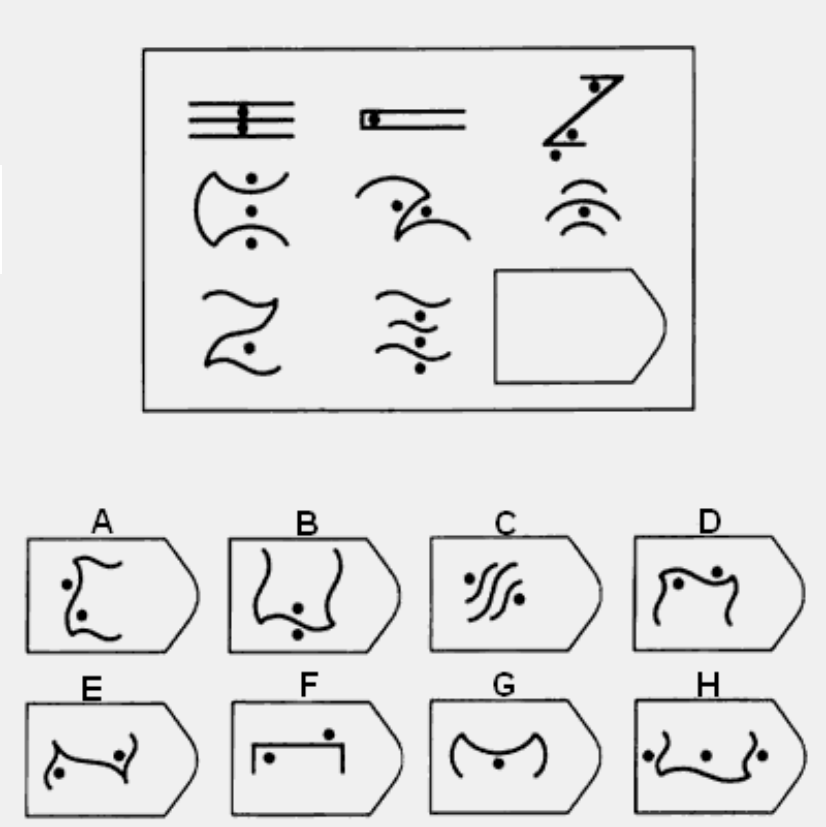

10

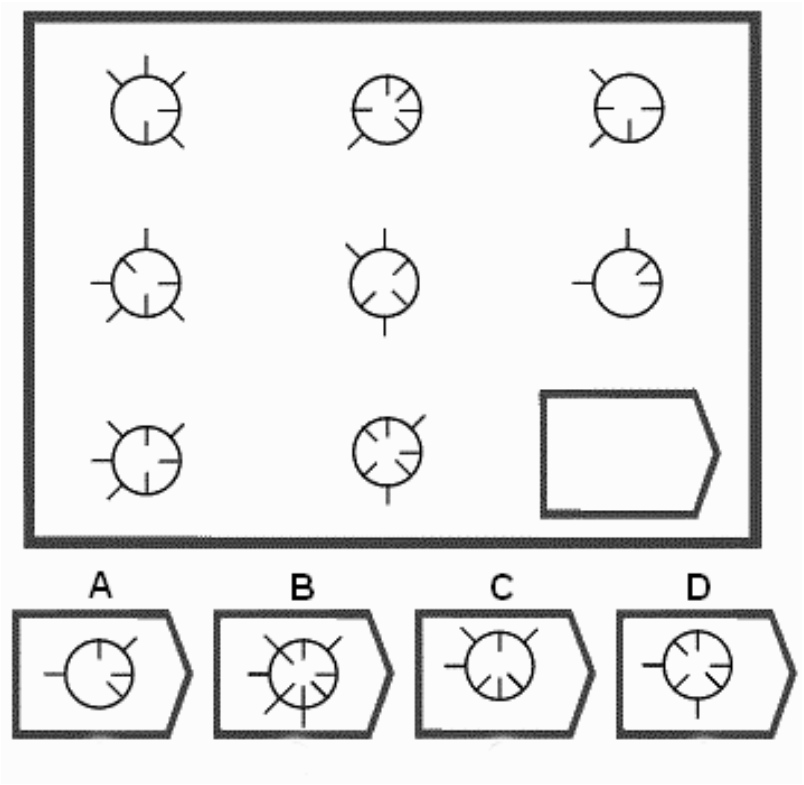

Zadání pro úlohy 11 a 12: **Z nabízených možností vyberte tu, která nepatří mezi ostatní.**

11

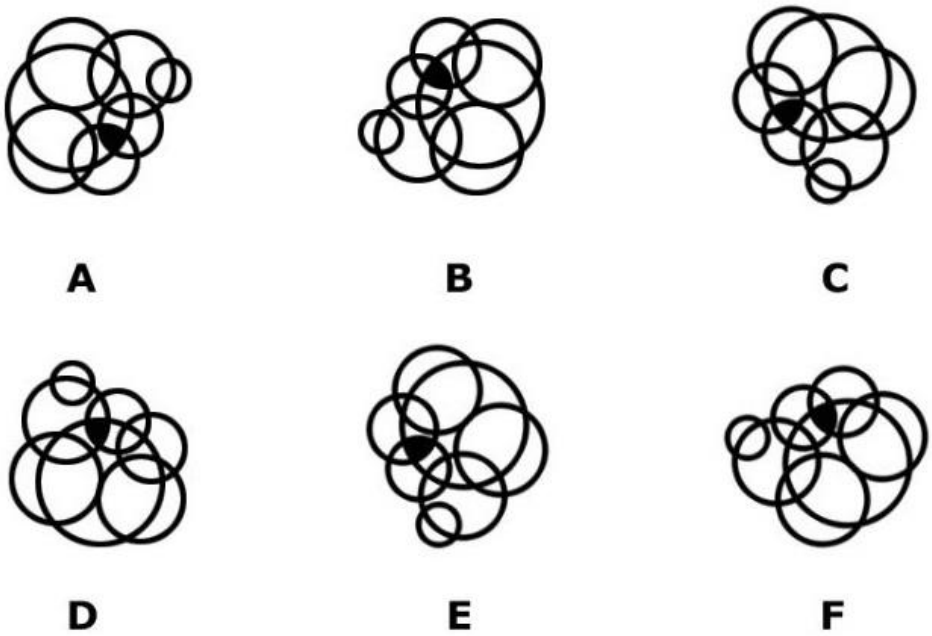

12

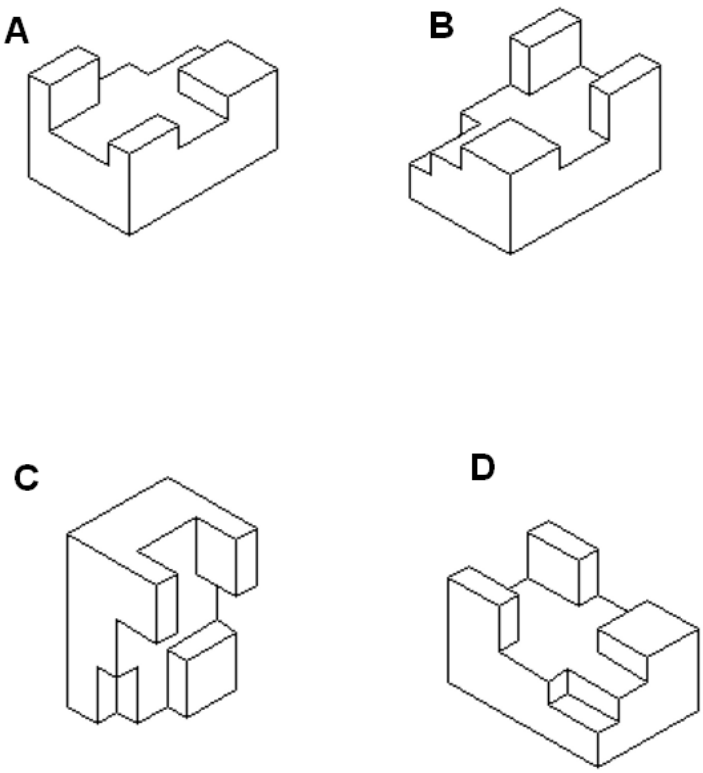

Zadání pro úlohy 13 a 14: **Vyberte krychli, kterou nelze složit z uvedené předlohy.**

13

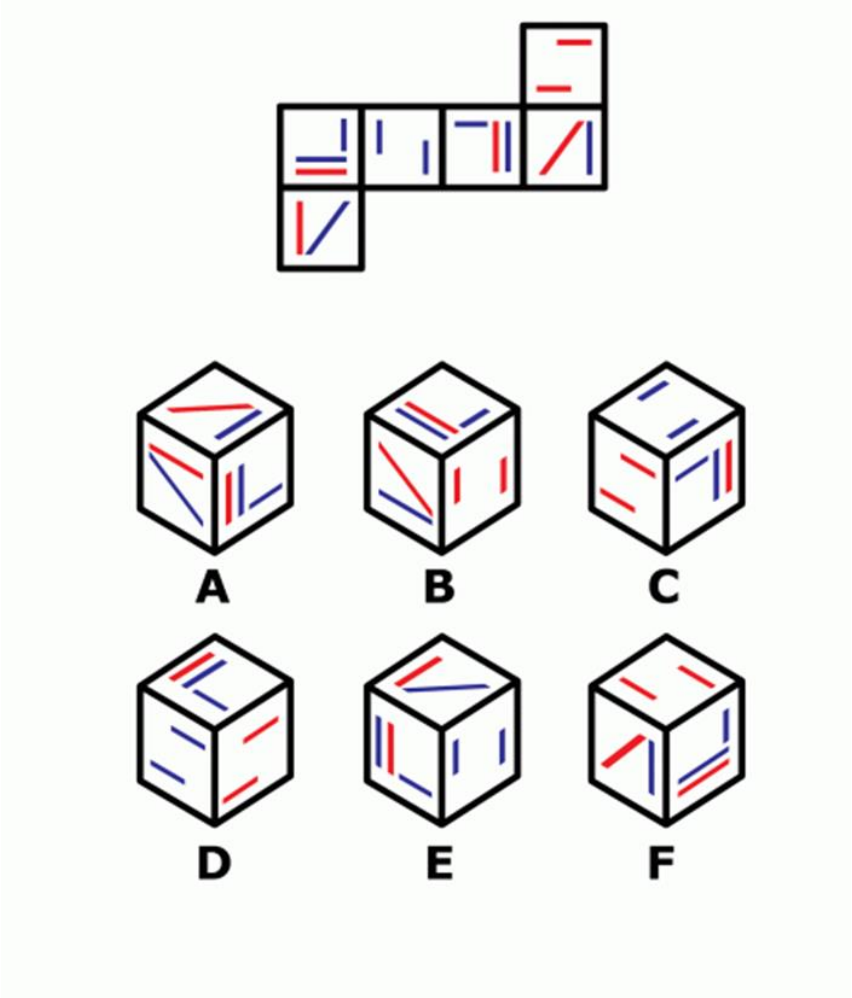

14

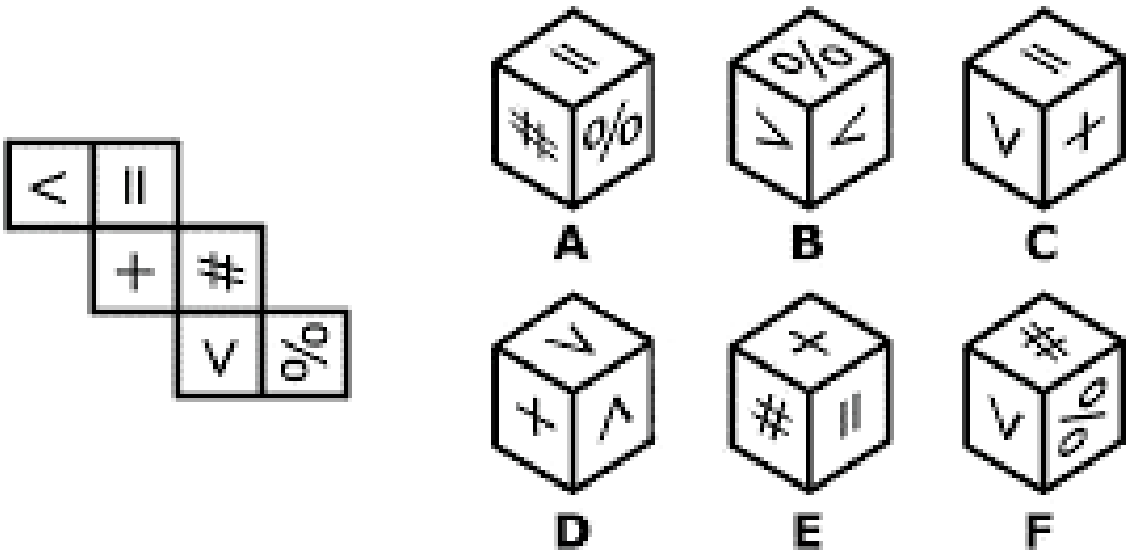

Zadání pro úlohy 15 – 18: **Z nabízených možností vyberte tu, která odpovídá vzoru.**

15

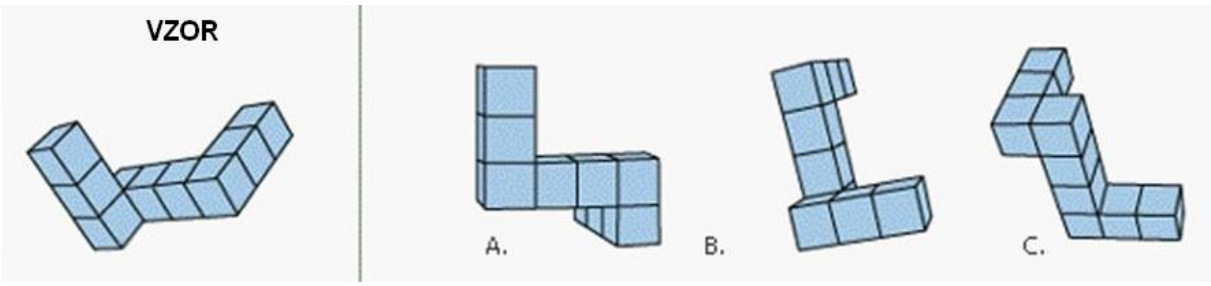

16

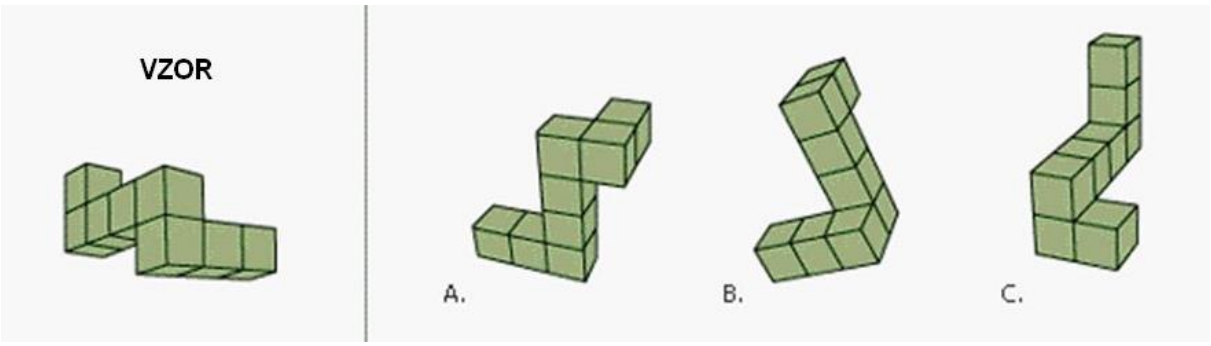

17

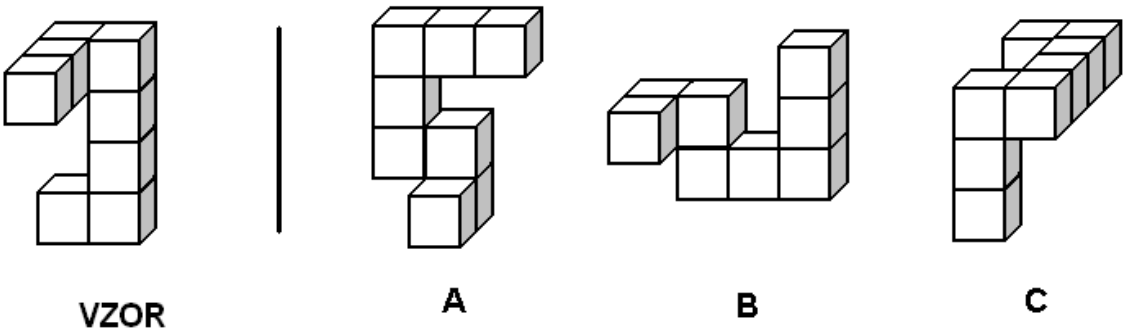

18

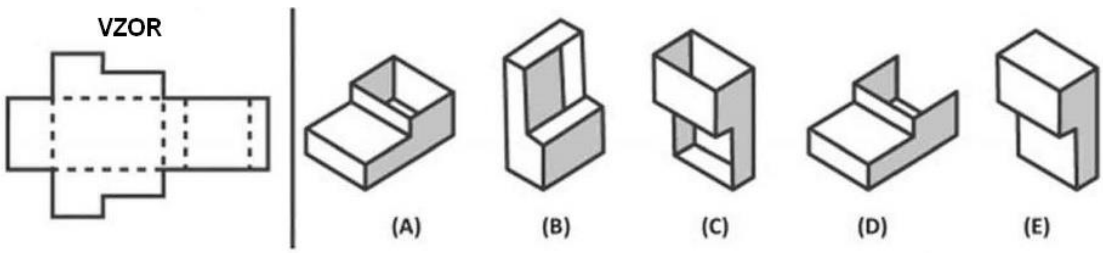

Zadání pro úlohy 19 – 25: **Vyberte tvar, který lze poskládat z částí vyobrazených v rámečku.**

19

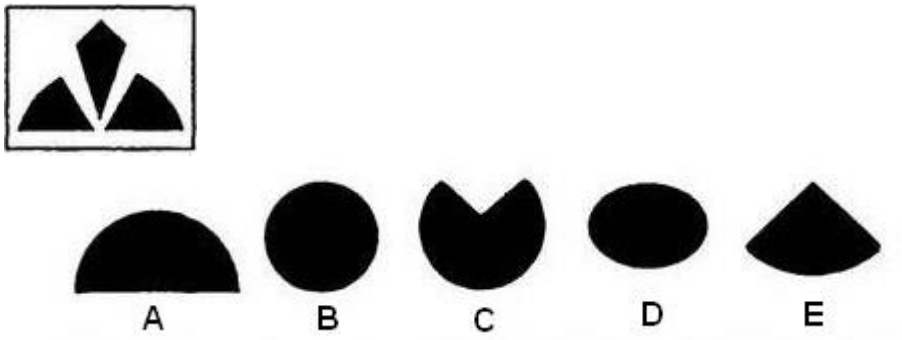

20

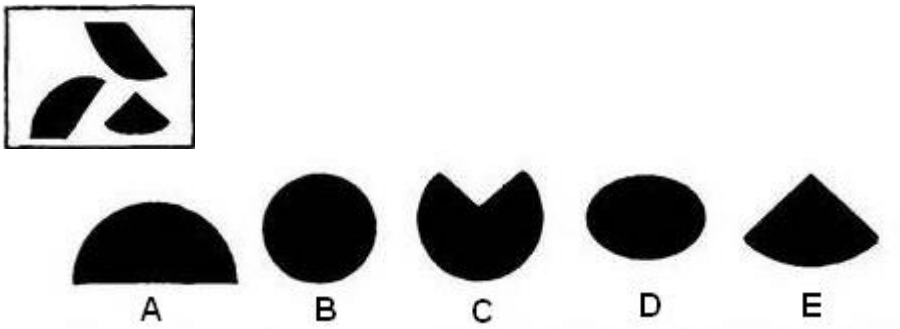

21

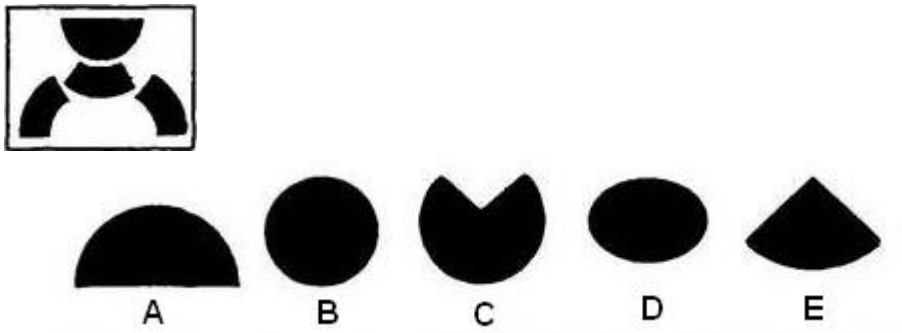

22

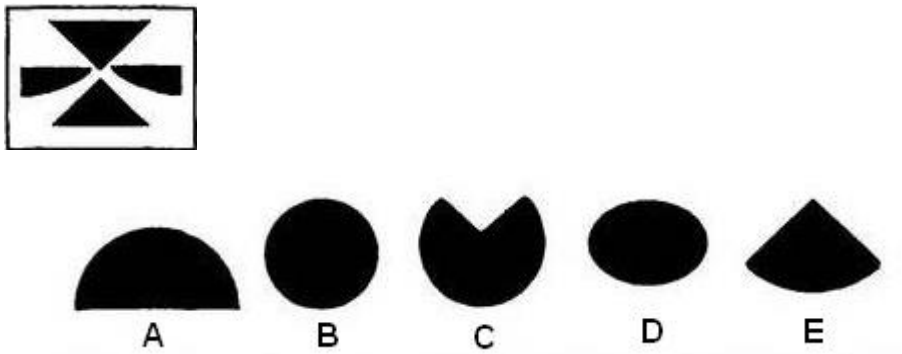

23

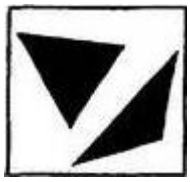

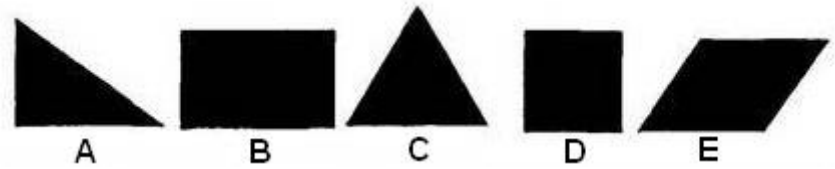

24

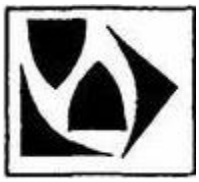

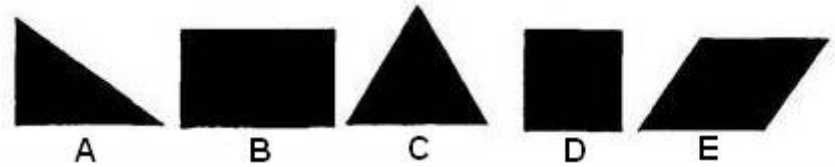

25

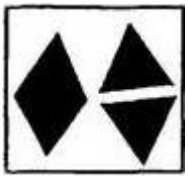

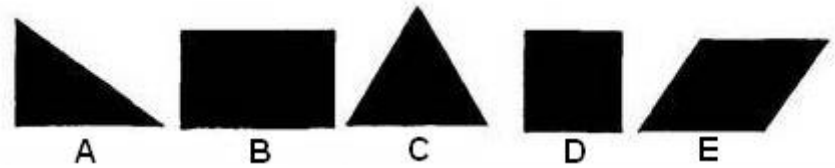

Zadání pro úlohy 26 – 30: **Z nabízených variant vyberte číslo, které se nejlépe hodí na místo otazníku.**

26

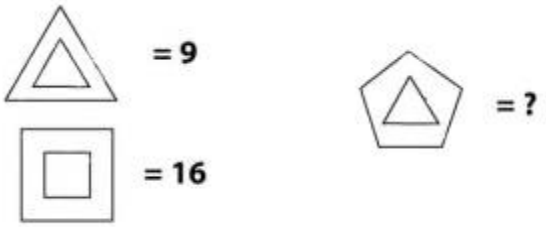

a) 4 b) 8 c) 12

d) 15 e) 20 f) 25

27

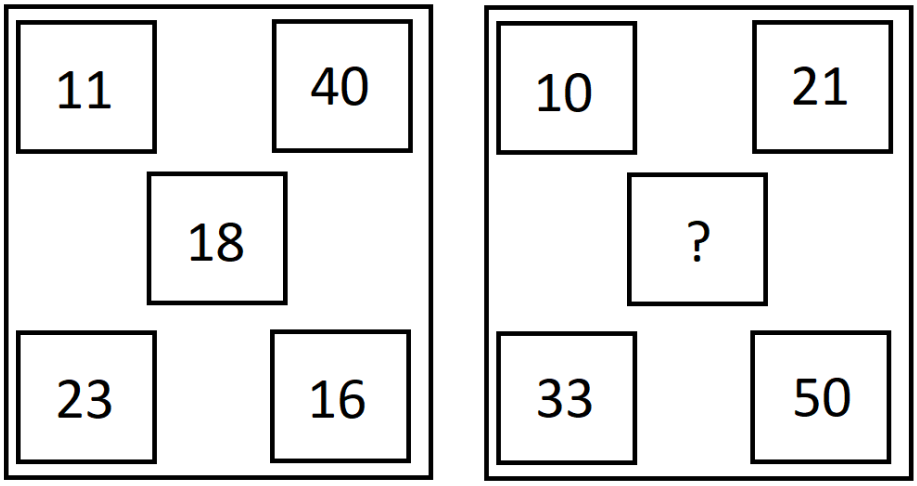

a) 15 b) 23 c) 26

d) 28 e) 32 f) 49

28

15	**24**	**3**
6	**21**	**18**
27	**9**	**?**

a) 58 b) 53 c) 45

d) 12 e) 59 f) 43

29

97	**84**	**73**
81	**68**	**57**
67	**54**	**?**

a) 58 b) 53 c) 45

d) 12 e) 59 f) 43

30

36	**E**	**41**
2	**C**	**5**
77	**?**	**83**

a) **A** b) **B** c) **C**

d) **D** e) **E** f) **F**